$\frac{1}{2}$を**同じ大きさ**に２つに分けた１つ分を示しなさい。

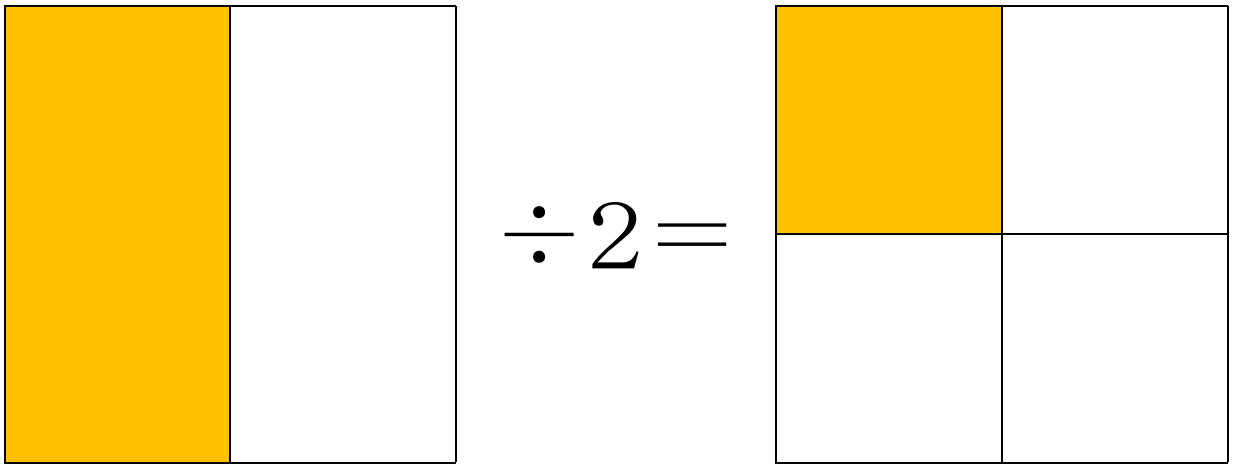

$\frac{1}{2}$を**同じ大きさ**に２つに分けた１つ分を示しなさい。

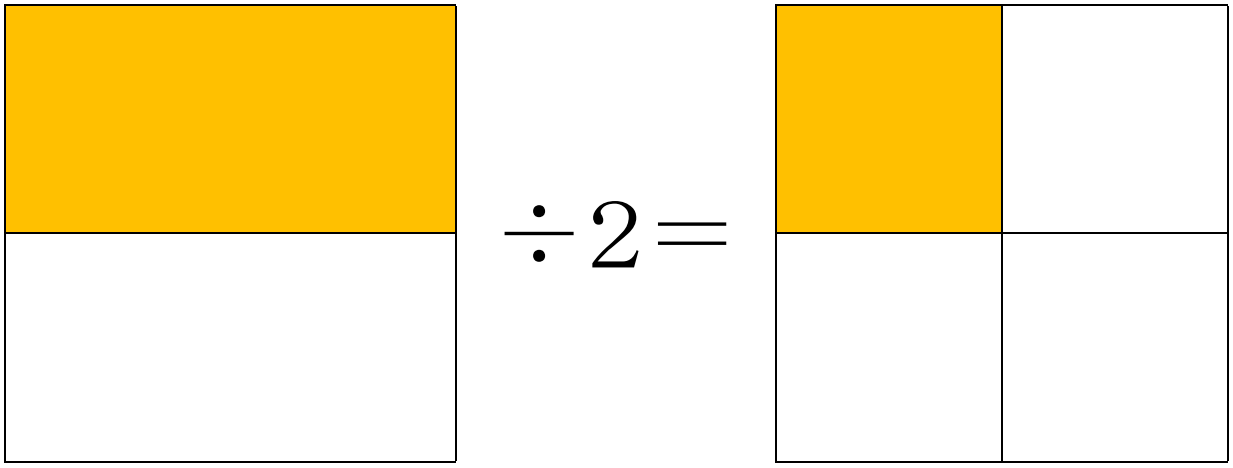

$\frac{1}{2}$を**同じ大きさ**に3つに分けた1つ分を示しなさい。

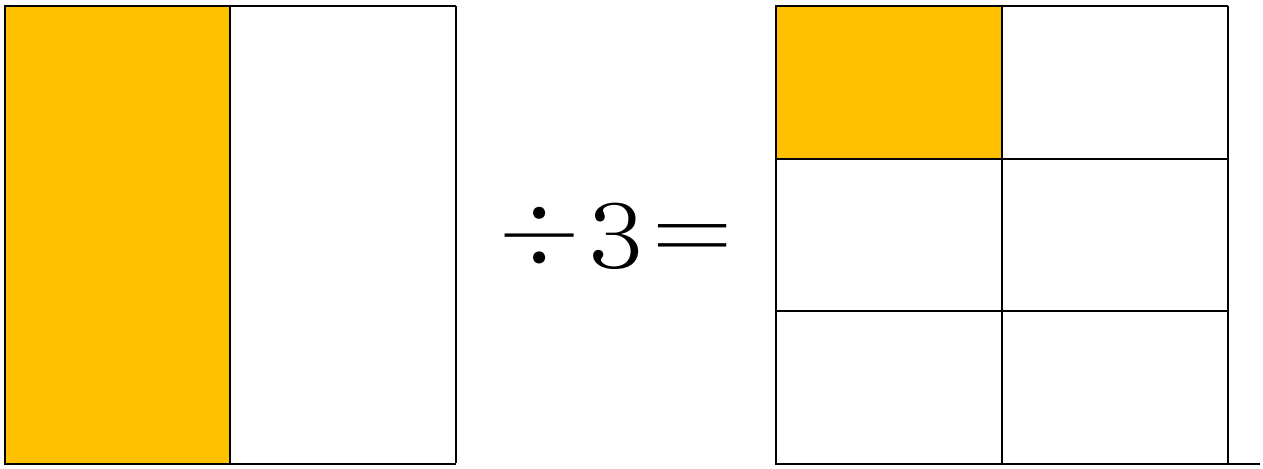

$\frac{1}{2}$を**同じ大きさ**に3つに分けた1つ分を示しなさい。

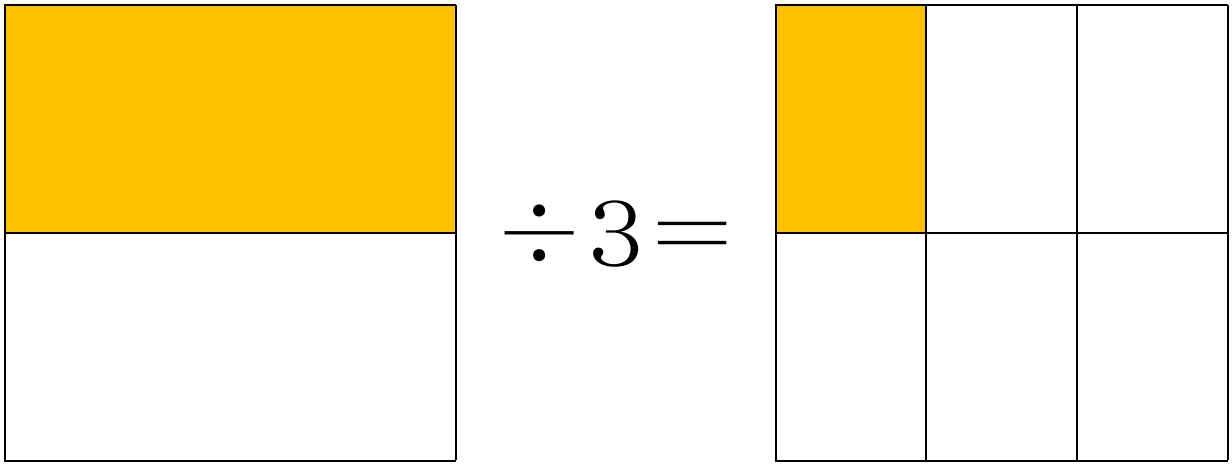

$\frac{1}{3}$を同じ大きさに２つに分けた１つ分を示しなさい。

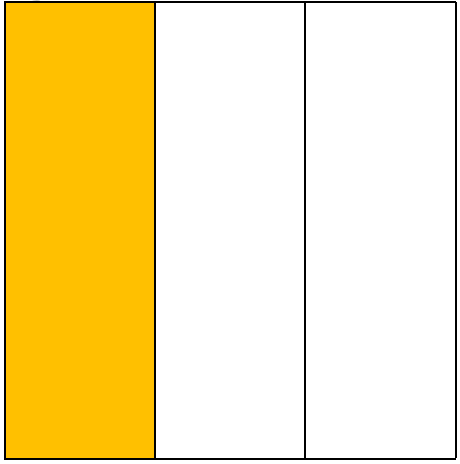

$\div 2 =$

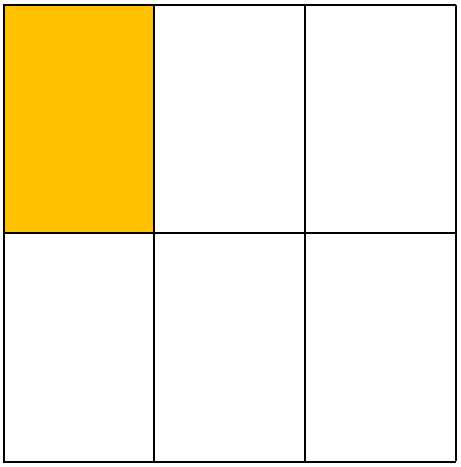

$\frac{1}{3}$を同じ大きさに３つに分けた１つ分を示しなさい。

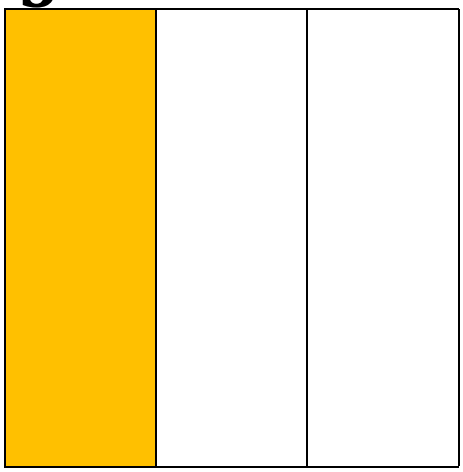

$\div 3 =$

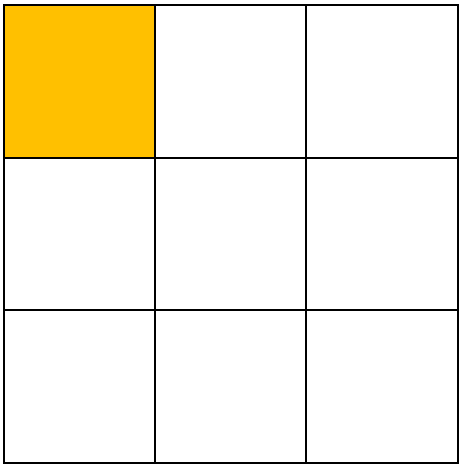

$\frac{1}{3}$を同じ大きさに4つに分けた1つ分を示しなさい。

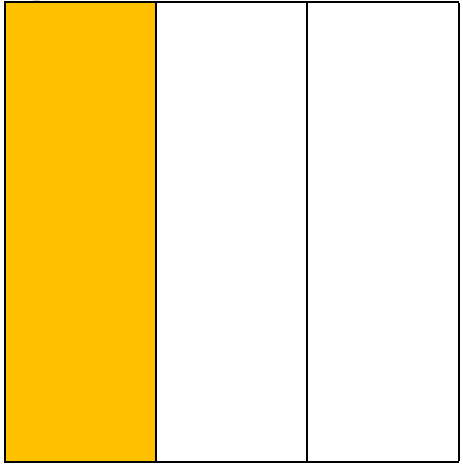

$\div 4 =$

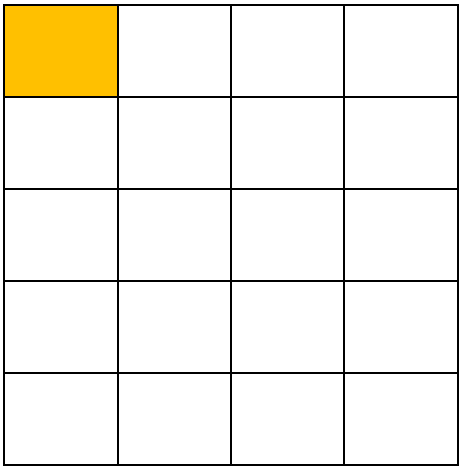

$\frac{1}{3}$を同じ大きさに5つに分けた1つ分を示しなさい。

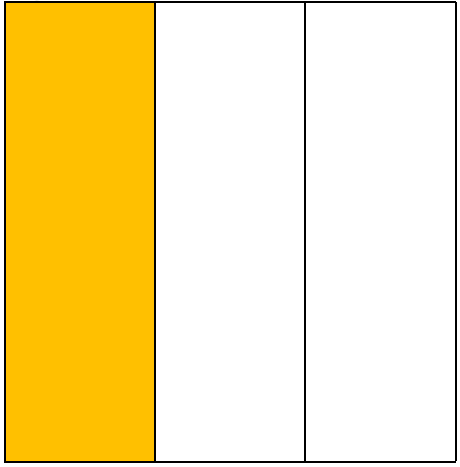

$\div 5 =$

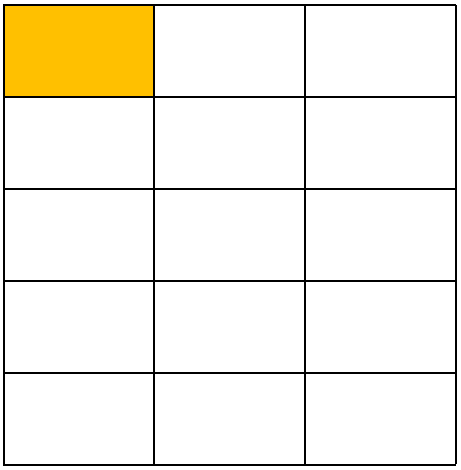