







せいほうけい  
**正方形**

- ・<sup>ゆび</sup>指で、なぞりなさい。
- ・<sup>ちようてん</sup>頂点と<sup>へん</sup>辺を言いなさい。






( 学年 ) [名前 ]

ちょうほうけい  
**長方形**

てんせん  
(点線は正方形)

ゆび  
・指で、なぞりなさい。

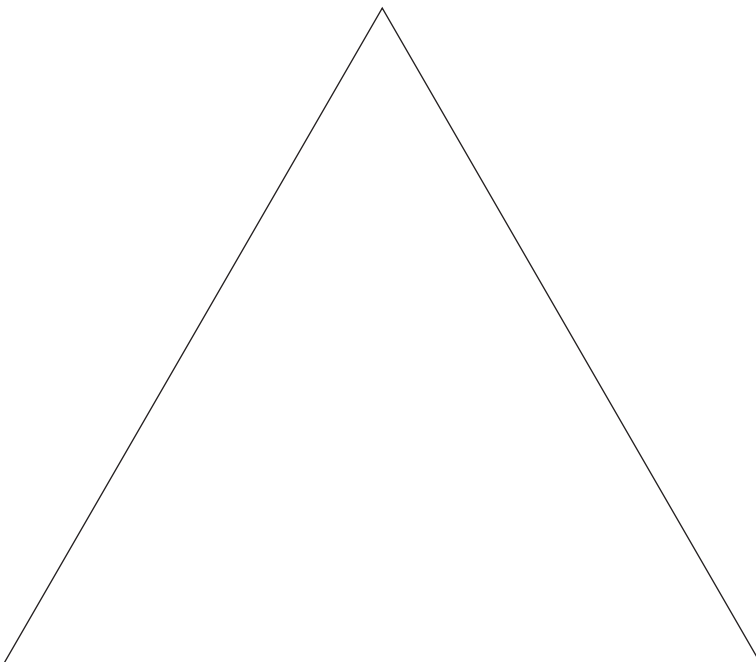
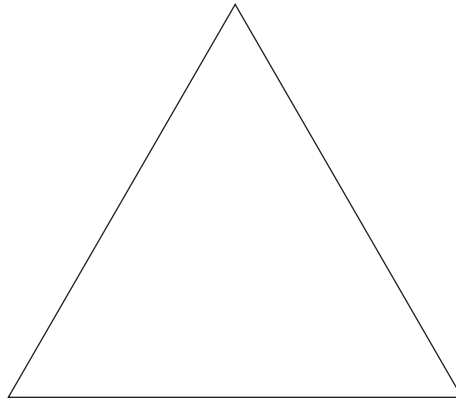
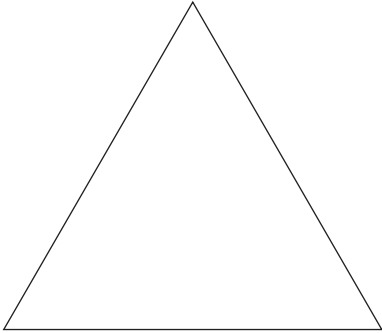
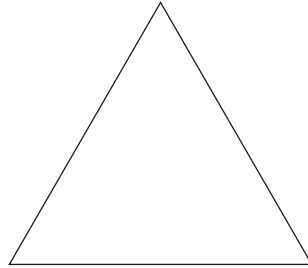
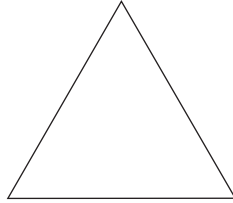
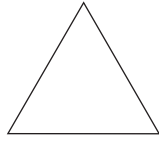
ちょうてん へん  
・頂点と辺を言いなさい。



\*上のそれぞれの長方形で  
同じ長さの辺に、同じ色をつけなさい。


せいさんかくけい  
**正三角形**

- ゆび  
・指で、なぞりなさい。
- ちやうてん へん  
・頂点と辺を言いなさい。

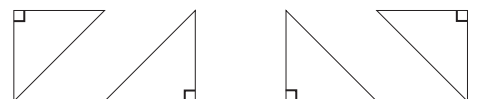


ちよっかくさん かく けい  
**直角三角形**

なぞりなさい。

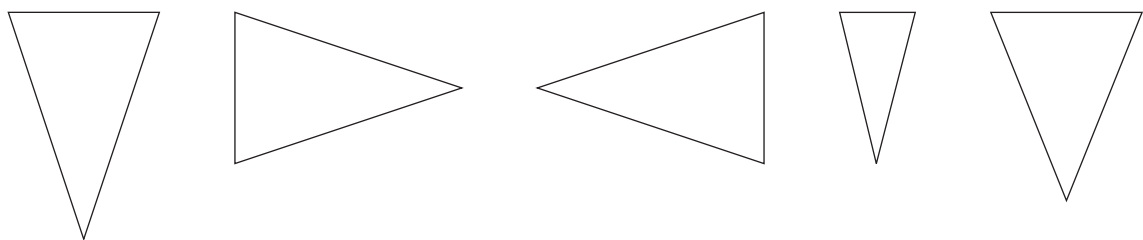
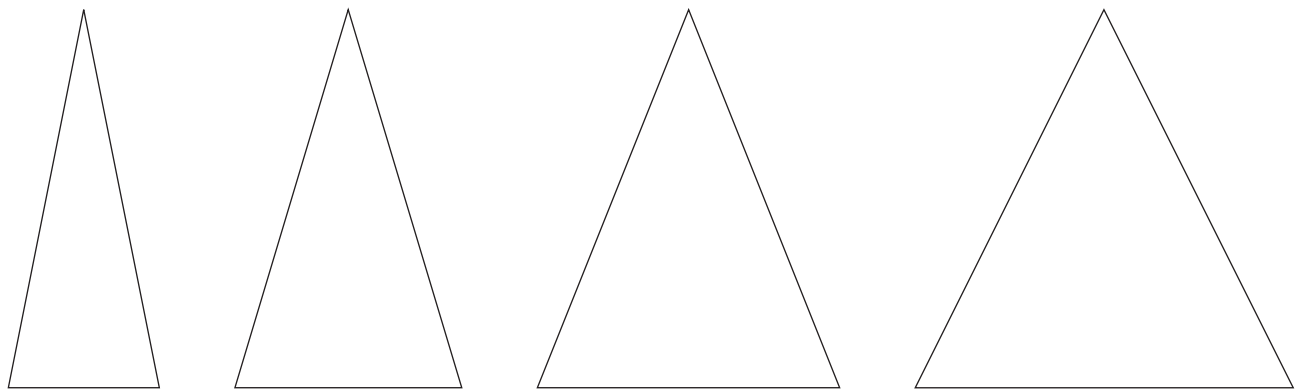
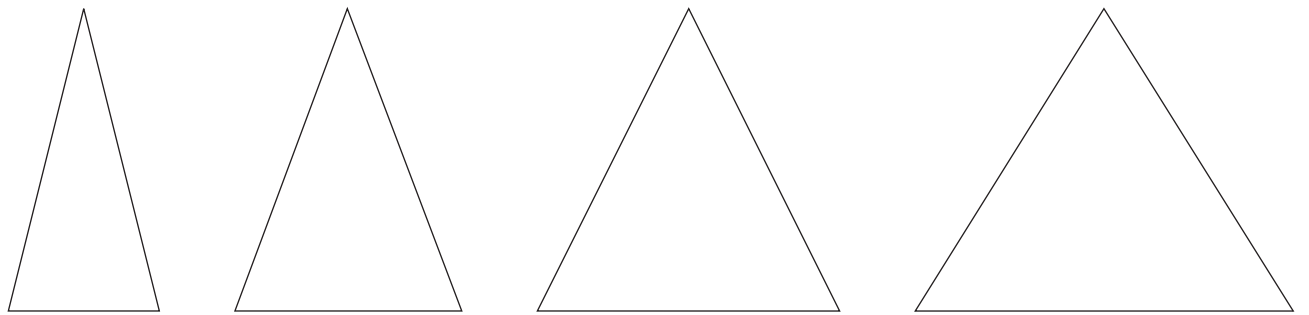
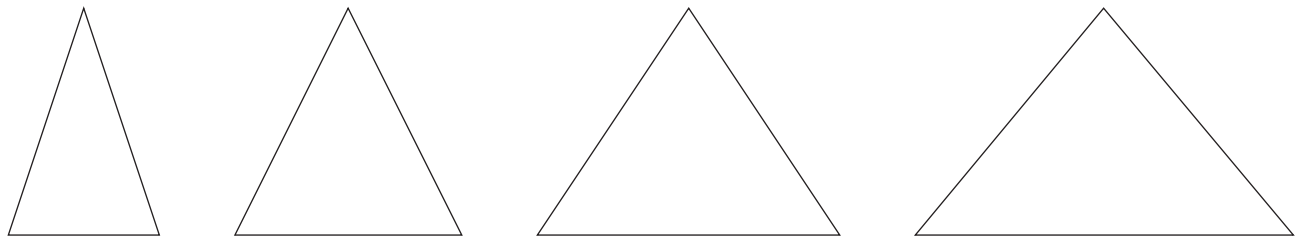
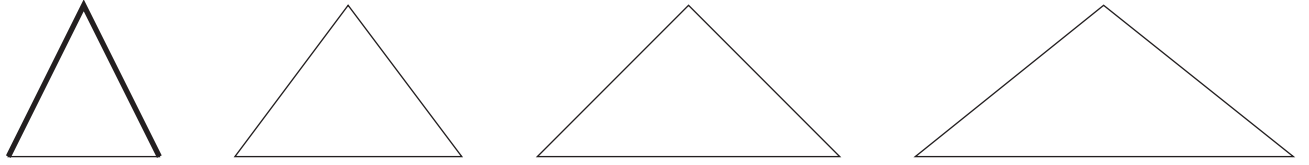


\*上の直角三角形に  
 直角のところに  
 右のような印をつけなさい。



に どう へん さん かく けい  
**二等辺三角形**

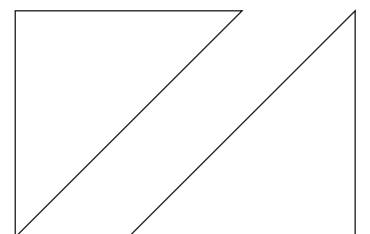
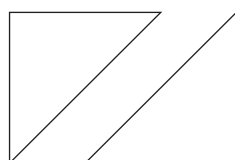
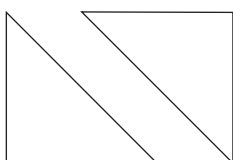
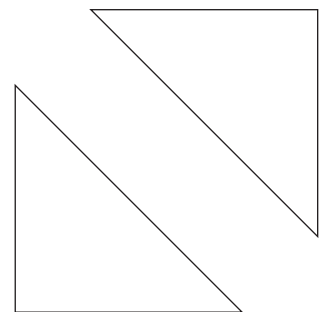






なぞりなさい。



\*上の二等辺三角形の  
同じ長さの線を太くしなさい。

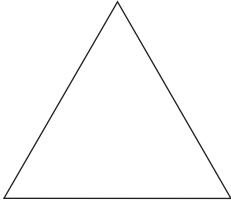
ちよっかく に どう へん さん かく けい  
**直角二等辺三角形**

なぞりなさい。 \* 同じ長さの線を、太くしなさい。  
 \* 直角の印をつけなさい。



せい た かく けい  
**正多角形**

なぞりなさい。



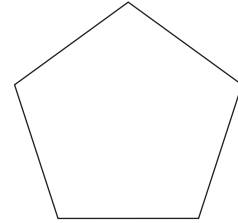
**正三角形**

せいさんかくけい



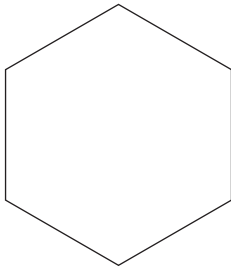
**正方形**

せいほうけい



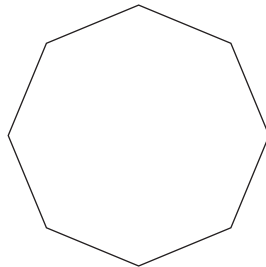
**正五角形**

せいごかくけい



**正六角形**


せいろくかくけい



**正八角形**


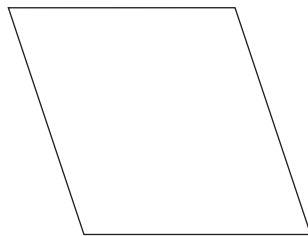
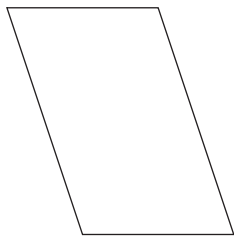
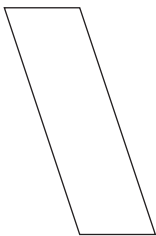

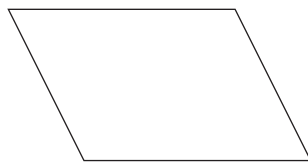
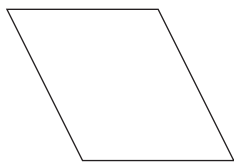
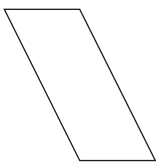


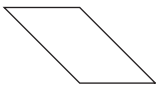

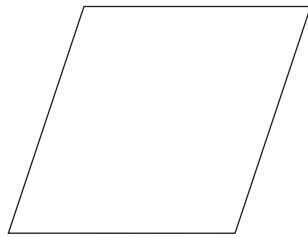
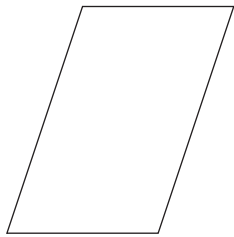
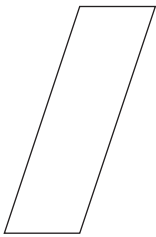

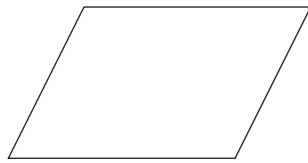
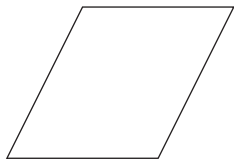

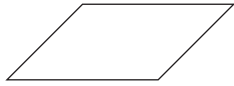
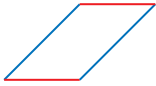
せいはちかくけい

えんぴつで、なぞりなさい。



へいこうし へんけい  
平行四辺形

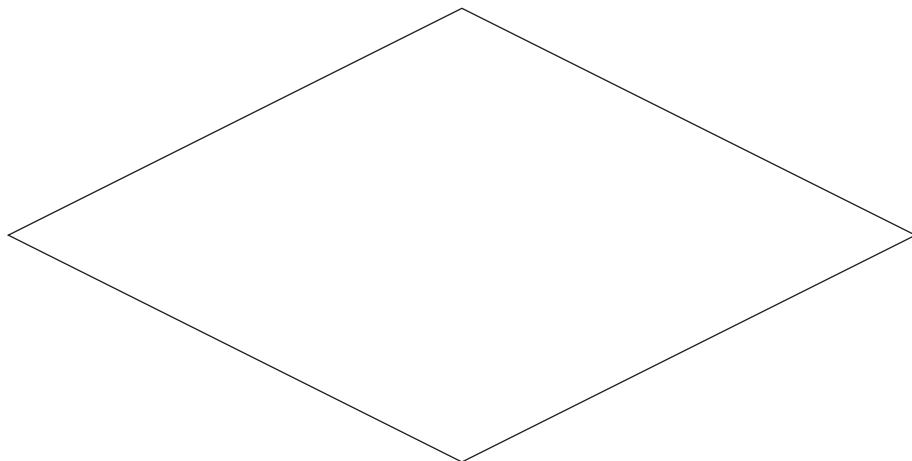

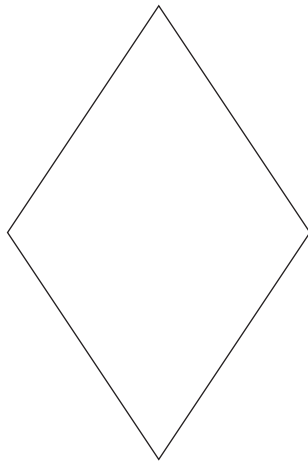
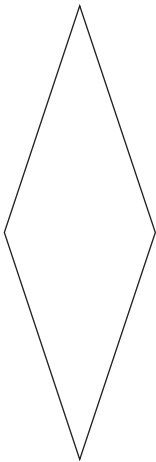
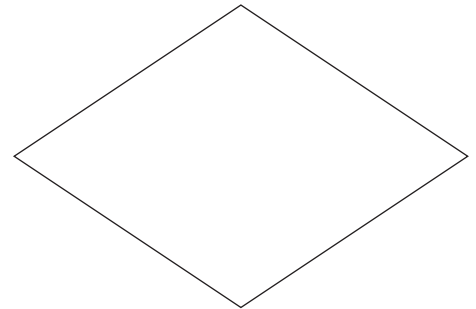

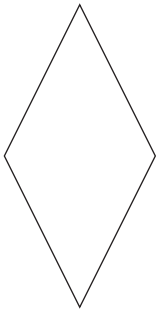
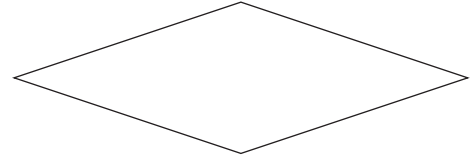
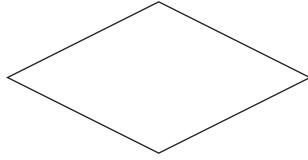

なぞりなさい。  
同じ長さは、同じ色で表しなさい。





ひしがた  
菱形

(点線は正方形とも言う。) なぞりなさい。



だいけい  
台形

なぞりなさい。  
同じ向きの線を太くしなさい。

